| LONGUEUR | Séquence 2 | Séance 2 |
|---|---|---|
| GS | TRACE ÉCRITE | |

| | |
|---|---|
| | Quelle est la paille la plus longue, la rouge ou la jaune ?<br> 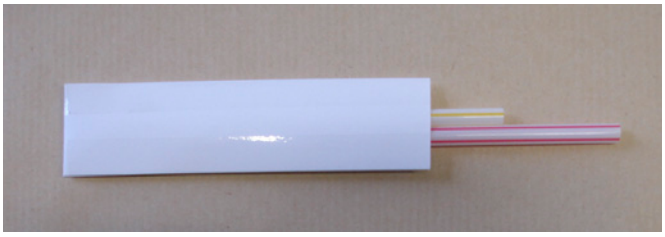 |
| | |
| | La paille jaune est plus longue que la paille rouge. |

| | |
|---|---|
| | Quelle est la paille la plus longue, la verte ou la bleue ?<br> 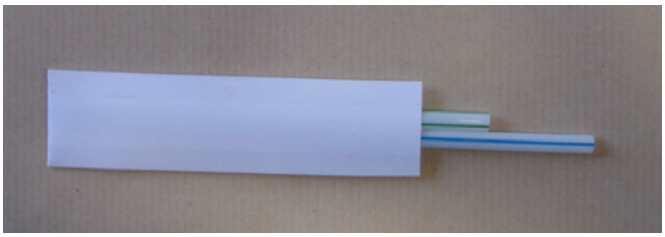 |
| | |
| | La paille bleue a la même longueur que la paille verte. |